دفترچهٔ سؤال

بنیاد علمی آموزشی قلم‌چی (وقف عام)

سال یازدهم ریاضی

۷ مهر ۱۴۰۲

تعداد کل سؤالات جهت پاسخ‌گویی: ۷۰ سؤال نگاه به گذشته (اجباری) + ۴۰ سؤال نگاه به آینده (انتخابی)

مدت پاسخ‌گویی به آزمون: ۹۵ دقیقه سؤالات نگاه به گذشته (اجباری) + ۵۵ دقیقه سؤالات نگاه به آینده (انتخابی)

عنوان	نام درس		تعداد سؤال	شمارهٔ سؤال	شمارهٔ صفحه (دفترچهٔ سؤال)	وقت پیشنهادی (دقیقه)
نگاه به گذشته (اجباری)	ریاضی (۱)	طراحی	۱۰	۲۰-۱	۵-۳	۳۰
		آشنا	۱۰			
	هندسه (۱)	آشنا	۱۰	۳۰-۲۱	۷-۶	۱۵
	فیزیک (۱)	طراحی	۱۰	۵۰-۳۱	۱۱-۸	۳۰
		آشنا	۱۰			
	شیمی (۱)	طراحی	۱۰	۷۰-۵۱	۱۶-۱۲	۲۰
		آشنا	۱۰			
مجموع			**۷۰**	**۷۰-۱**	**۱۶-۳**	**۹۵**
نگاه به آینده (انتخابی)	حسابان (۱)	طراحی	۱۰	۸۰-۷۱	۱۷	۱۵
	هندسه (۲)	طراحی	۱۰	۹۰-۸۱	۱۹-۱۸	۱۵
	فیزیک (۲)	طراحی	۱۰	۱۰۰-۹۱	۲۱-۲۰	۱۵
	شیمی (۲)	طراحی	۱۰	۱۱۰-۱۰۱	۲۳-۲۲	۱۰
مجموع			**۴۰**	**۱۱۰-۷۱**	**۲۳-۱۷**	**۵۵**
جمع کل			**۱۱۰**	**۱۱۰-۱**	**۲۳-۳**	**۱۵۰**

گروه آزمون

بنیاد علمی آموزشی قلم‌چی (وقف عام)

دفتر مرکزی : خیابان انقلاب – بین صبا و فلسطین – پلاک ۹۲۳ تلفن : ۶۴۶۳-۰۲۱

@kanoonir_11r

ریاضی (۱) – نگاه به گذشته

۳۰ دقیقه

ریاضی (۱)
کل کتاب
صفحه‌های ۱ تا ۱۷۰

هدف‌گذاری قبل از شروع هر درس در دفترچهٔ سؤال

لطفاً قبل از شروع پاسخ‌گویی به سؤال‌های درس **ریاضی(۱)**، هدف‌گذاری چند از ۱۰ خود را بنویسید:
از هر ۱۰ سؤال به چند سؤال می‌توانید پاسخ صحیح بدهید؟
هدف‌گذاری شما برای آزمون امروز چیست؟

هدف‌گذاری چند از ۱۰ برای آزمون امروز

۱- بازه‌های $A=[-۳,۸]$ ، $B=(-\infty,۲)$ و $C=(-۱۰,a)$ را در نظر بگیرید. اگر $(B-A)\cap C=(-۱۰,-۳)$ باشد، a کدام گزینه می‌تواند باشد؟

۱) -۸ ۲) -۶ ۳) -۴ ۴) -۲

۲- کوچکترین جملهٔ دنبالهٔ $a_n=(-\frac{۳}{۷})^{n+۱}$ کدام است؟

۱) $(-\frac{۳}{۷})^{۲}$ ۲) $(-\frac{۳}{۷})^{۳}$ ۳) $(-\frac{۳}{۷})^{۴}$ ۴) صفر

۳- اگر $۲\sin x+۳\cos y=۵$ باشد، آنگاه حاصل $۳\cos^{۲}x-۴\cos^{۲}y$ کدام است؟

۱) -۱ ۲) -۳ ۳) -۴ ۴) ۳

۴- اگر $\frac{۱}{a-۱}+\frac{۱}{a+۱}=۲$ باشد، حاصل $(\frac{۱}{a-\sqrt{a^{۳}}}+\frac{۱}{a+\sqrt{a^{۳}}})^{۹}$ کدام است؟

۱) ۱ ۲) -۱ ۳) $۲^{۹}$ ۴) $-۲^{۹}$

۵- عبارت گویای $\frac{x^{۳}-۴x^{۲}-x+۴}{x+۲}$ در بازهٔ (a,b) منفی است. اگر $a<۰$ باشد، بیشترین مقدار b برابر کدام است؟

۱) ۱ ۲) -۱ ۳) ۴ ۴) -۲

۶- اگر تابع $f(x)=\frac{x^{۳}+ax^{۲}+bx+c-۳}{x^{۲}+x+۱}$ یک تابع همانی باشد، مقدار $a+b+c$ کدام است؟

۱) ۲ ۲) ۳ ۳) ۴ ۴) ۵

۷- ۵ دانش‌آموز به همراه پدر و مادرشان به چند طریق می‌توانند کنار هم بنشینند به‌طوری که دانش‌آموزان دقیقاً بین والدینشان قرار داشته باشند؟

۱) $۱۵!$ ۲) $(۳!)^{۵}\times ۵!$ ۳) $۲^{۵}\times ۵!$ ۴) $۳^{۵}\times ۵!$

۸- در پرتاب دو تاس با رنگ‌های آبی و قرمز، پیشامدهای «هر دو تاس فرد بیایند»، «مجموع دو تاس ۶ باشد» و «تاس آبی مضرب ۳ بیاید» را به ترتیب A، B و C می‌نامیم. کدام دو پیشامد ناسازگارند؟

۱) $C, A-B$ ۲) $B, A-C$ ۳) $C, B-A$ ۴) $A, C-B$

۹- یک عدد طبیعی سه رقمی به‌طور تصادفی می‌نویسیم. چقدر احتمال دارد که رقم‌های این عدد متمایز باشند؟

۱) ۰/۶۸ ۲) ۰/۷۲ ۳) ۰/۵۶ ۴) ۰/۸

۱۰- با ارقام ۸، ۵، ۳ و ۴ به‌طور تصادفی زیرمجموعه‌ای از اعداد طبیعی می‌سازیم. احتمال آنکه عدد حاصل، مضرب ۳ باشد، کدام است؟ (تکرار ارقام در هر عدد مجاز نیست.)

۱) $\frac{۹}{۳۲}$ ۲) $\frac{۵}{۱۶}$ ۳) $\frac{۱۷}{۶۴}$ ۴) $\frac{۲۵}{۶۴}$

ریاضی (۱)– سؤالات آشنا

۱۱- در یک کلاس ۳۹ نفری، ۱۶ نفر در گروه ورزش، ۱۲ نفر در گروه روزنامه دیواری و ۹ نفر فقط در گروه ورزش هستند. چند نفر آنان عضو هیچ‌یک از این دو گروه نیستند؟

۱) ۱۵ ۲) ۱۶ ۳) ۱۷ ۴) ۱۸

۱۲-

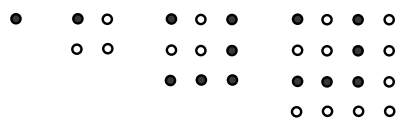

در الگوی شکل زیر، شکل دهم چند عضو سفید دارد؟

۱) ۵۵ ۲) ۷۲ ۳) ۶۵ ۴) ۵۶

۱۳- با فرض $\tan\theta = \frac{۳}{۴}$، حاصل $(\tan\theta - \cot\theta)^۲ - \frac{۱}{\cos^۲\theta}$ کدام است؟

۱) $-\frac{۱۱}{۹}$ ۲) $-\frac{۱۲}{۲۵}$ ۳) $\frac{۱۱}{۹}$ ۴) $\frac{۱۶}{۹}$

۱۴- فرض کنید $a = \sqrt[۴]{۷-۴\sqrt{۳}}$. مقدار $(a+\frac{۱}{a}+\sqrt{۲})^۲(a+\frac{۱}{a}-\sqrt{۲})^۲$، کدام است؟

۱) ۹ ۲) ۱۶ ۳) ۲۵ ۴) ۴۹

۱۵- اگر ضرایب عددی a، b و c در معادلهٔ درجه دوم $ax^{۲}+bx+c=۰$ به‌ترتیب جملات متوالی یک دنبالهٔ هندسی باشند، آن‌گاه این معادله: $(c \neq ۰)$

۱) ریشهٔ مضاعف دارد.
۲) ریشهٔ حقیقی ندارد.
۳) دو ریشهٔ متمایز مثبت دارد.
۴) دو ریشهٔ متمایز منفی دارد.

۱۶-

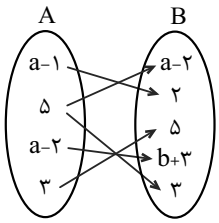

نمودار پیکانی تابع f مطابق شکل زیر است. مجموعه‌ی اعضای غیر مشترک دامنه و برد کدام است؟

۱) $\{۳ , ۴ , ۵\}$
۲) $\{۲ , ۴\}$
۳) $\{۳ , ۵\}$
۴) $\{۲ , ۳ , ۴\}$

۱۷- مساحت محدود به نمودار $f(x)=۲-|x-۲|$ و محور طول‌ها کدام است؟

۱) ۴
۲) ۸
۳) ۱۶
۴) ۳۲

۱۸- گل‌فروشی از ۸ نوع گل مختلف، به چند طریق، می‌تواند دسته‌گل‌های متمایز درست کند، به‌طوری که در هر دسته ۴ یا ۵ یا ۶ شاخه مختلف، موجود باشد؟

۱) ۱۲۶
۲) ۱۴۰
۳) ۱۵۴
۴) ۱۶۸

۱۹- ۱۰ نفر در یک صف ایستاده‌اند. با کدام احتمال دو فرد مورد نظر از آن‌ها، در کنار هم نیستند؟

۱) $\frac{۲}{۳}$
۲) $\frac{۳}{۴}$
۳) $\frac{۴}{۵}$
۴) $\frac{۹}{۱۰}$

۲۰- در یک آکواریوم ۱۰ ماهی وجود دارد. به چند طریق می‌توان نمونه‌های غیرتهی از ماهی‌های این آکواریوم انتخاب کرد؟

۱) $\binom{۱۰}{۲}$
۲) $۲^{۱۰}$
۳) $۲^{۱۰}-۱$
۴) $۲^{۹}$

هندسه (۱)– نگاه به گذشته
سؤالات آشنا

۱۵ دقیقه

هندسه (۱)
کل کتاب
صفحه‌های ۹ تا ۹۶

هدف‌گذاری قبل از شروع هر درس در دفترچهٔ سؤال

لطفاً قبل از شروع پاسخ‌گویی به سؤال‌های درس **هندسه (۱)**، هدف‌گذاری چند از ۱۰ خود را بنویسید:
از هر ۱۰ سؤال به چند سؤال می‌توانید پاسخ صحیح بدهید؟
هدف‌گذاری شما برای آزمون امروز چیست؟

هدف‌گذاری چند از ۱۰ برای آزمون امروز

۲۱- در کدام‌یک از حالت‌های زیر، چهارضلعی مورد نظر، در صورتی که قابل رسم باشد منحصربه‌فرد نیست؟

۱) داشتن طول قطر مربع
۲) داشتن طول و عرض مستطیل
۳) داشتن طول یک ضلع و یک قطر لوزی
۴) داشتن طول دو قطر متوازی‌الاضلاع

۲۲- کدام‌یک از احکام زیر را نمی‌توان به‌صورت یک قضیهٔ دوشرطی نوشت؟

۱) مجموع زوایای داخلی هر چهارضلعی محدب، ۳۶۰° است.

۲) نقطهٔ همرسی عمودمنصف‌های اضلاع هر مثلث، از سه رأس آن مثلث به یک فاصله است.

۳) قضیهٔ فیثاغورس

۴) ارتفاع‌های نظیر اضلاع مساوی در هر مثلث، باهم برابرند.

۲۳-

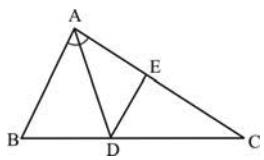

در شکل زیر، اگر $DE \parallel AB$ ، $۵AB = ۳AC = ۶۰$ و AD نیمساز زاویهٔ A باشد؛ اندازهٔ EC کدام است؟

۱) ۱۲
۲) ۱۲/۵
۳) ۱۳/۵
۴) ۱۵

۲۴-

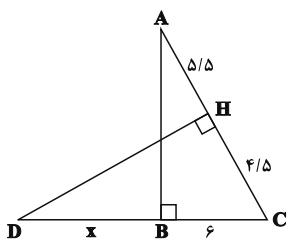

با توجه به اندازه‌های مشخص شده در شکل مقابل، طول پاره‌خط BD کدام است؟

۱) ۱
۲) ۱/۵
۳) ۲
۴) ۲/۵

۲۵- در مثلث ABC $(\hat{A} = ۹۰^\circ)$ ، ارتفاع AH و میانهٔ AM را رسم کرده‌ایم. اگر طول پاره‌خط‌های HB و HC به‌ترتیب ۴ و ۹ واحد باشد، آنگاه مساحت مثلث AMH کدام است؟

۱) ۴/۵
۲) ۵
۳) ۶
۴) ۷/۵

۲۶- مجموع تعداد اضلاع و اقطار یک $(n+1)$ ضلعی، نصف تعداد اقطار یک $2n$ ضلعی است. n کدام است؟

۱) ۶
۲) ۲
۳) ۸
۴) ۴

۲۷- در چهارضلعی $ABCD$، وسط دو ضلع غیرمجاور و وسط دو قطر آن، رأس‌های یک لوزی است. الزاماً کدام نتیجه‌گیری در مورد چهارضلعی مفروض، درست است؟

۱) دو ضلع غیرمجاور دیگر، برابرند.
۲) دو قطر عمود برهم‌اند.
۳) دو ضلع شامل رأس‌های لوزی، برابرند.
۴) دو ضلع غیرمجاور دیگر، موازی‌اند.

۲۸-

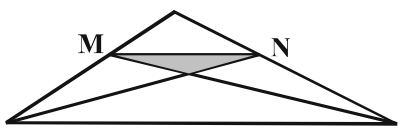

در شکل زیر نقاط M و N وسط دو ضلع هستند. مساحت بزرگ‌ترین مثلث، چند برابر مساحت مثلث سایه‌زده است؟

۱) ۶
۲) ۸
۳) ۹
۴) ۱۲

۲۹- دو صفحهٔ متقاطع P و Q و نقطهٔ A در خارج هر دو صفحه مفروض‌اند. تعداد صفحات R گذرا بر نقطهٔ A و متقاطع با صفحه‌های P و Q، فاقد نقطهٔ مشترک این سه صفحه، کدام است؟

۱) یک
۲) دو
۳) نشدنی
۴) بی‌شمار

۳۰- شعاع قاعده و ارتفاع مخروطی برابر ۱۰ و ۱۵ سانتی‌متر است. مساحت سطح مقطع صفحه‌ای که موازی قاعده و به فاصلهٔ ۶ سانتی‌متر از آن، مخروط را قطع می‌کند، چقدر است؟

۱) 18π
۲) 24π
۳) 36π
۴) 81π

فیزیک (۱)– نگاه به گذشته

۳۰ دقیقه

فیزیک (۱)
کل کتاب
صفحه‌های ۱ تا ۱۴۹

هدف‌گذاری قبل از شروع هر درس در دفترچهٔ سؤال

لطفاً قبل از شروع پاسخ‌گویی به سؤال‌های درس **فیزیک (۱)**، هدف‌گذاری چند از ۱۰ خود را بنویسید:
از هر ۱۰ سؤال به چند سؤال می‌توانید پاسخ صحیح بدهید؟
هدف‌گذاری شما برای آزمون امروز چیست؟

هدف‌گذاری چند از ۱۰ برای آزمون امروز

۳۱- کدام گزینه صحیح است؟

۱) $\frac{۵۰۰cm^۳}{۱۰۰L}=۰/۰۵$

۲) $\frac{۱۰۰m\times ۲۰۰m^۲}{۱۰۰L+۰/۹m^۳}=۲۰۰۰$

۳) $۱۰۰cm^۲=۱m^۲$

۴) $\frac{۰/۱m^۲\times ۱۰m}{۱L}=۱۰۰۰$

۳۲-

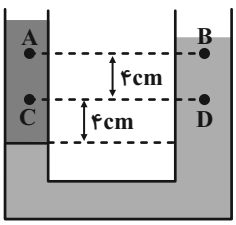

مطابق شکل دو مایع در حالت تعادل هستند. اگر $\Delta P_۱=P_A-P_B$ و $\Delta P_۲=P_C-P_D$ باشد، آنگاه نسبت $\frac{\Delta P_۱}{\Delta P_۲}$ در کدام گزینه آمده است؟

۱) ۱

۲) ۲

۳) بیشتر از ۲ برابر

۴) کمتر از ۲ برابر

۳۳-

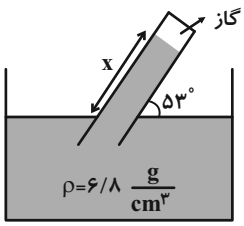

اگر فشار هوا ۷۰cmHg و فشار گاز محبوس در انتهای لوله ۱۰cmHg باشد، x چند سانتی‌متر است؟ $(\sin ۵۳^\circ=۰/۸, g=۱۰\frac{m}{s^۲}, \rho_{\text{جیوه}}=۱۳/۶\frac{g}{cm^۳})$

۱) ۱۲۰

۲) ۷۵

۳) ۱۵۰

۴) ۲۰۰

۳۴-

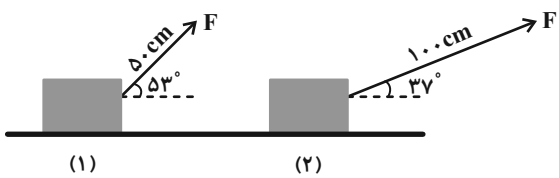

در شکل زیر، شخصی جسمی را یک‌بار با طنابی بلند و بار دیگر با طنابی کوتاه روی سطحی هموار می‌کشد. اگر با اندازهٔ نیرویی یکسان، جابه‌جایی جعبه در هر دو حالت برابر باشد، کدام گزینه مقایسهٔ کار انجام شده در دو حالت را به درستی نشان می‌دهد؟ $(\sin ۳۷^\circ=\cos ۵۳^\circ=۰/۶)$

۱) $W_۱=W_۲$

۲) $۴W_۱=۳W_۲$

۳) $W_۱=\frac{۱}{۲}W_۲$

۴) $۳W_۱=۴W_۲$

۳۵-

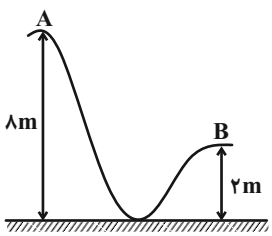

در شکل زیر، جسمی به جرم ۲۰۰g از نقطهٔ A رها می‌شود و با تندی $۱۰\frac{m}{s}$ به نقطهٔ B می‌رسد. کار نیروی اصطکاک در این مسیر چند ژول است؟ $(g=۱۰\frac{m}{s^۲})$

۱) ۲

۲) ۲۲

۳) ۲۲-

۴) ۲-

۳۶- توان خروجی پمپی $۲۰kW$ می‌باشد. این پمپ در هر دقیقه $۲۰۰۰L$ آب را از حال سکون و از چاهی به عمق h تا ارتفاع ۵ متری سطح زمین بالا می‌برد و سپس با تندی $۲۰\frac{m}{s}$ درون مزرعه می‌ریزد. عمق چاه چند متر است؟ $(\rho_{\text{آب}} = ۱\frac{kg}{L}, g = ۱۰\frac{N}{kg})$

۱) ۴۰
۲) ۳۵
۳) ۴۵
۴) ۳۰

۳۷- چه تعداد از گزاره‌های زیر نادرست است؟

الف) سطوح صاف با رنگ روشن، تابش گرمایی بیشتری نسبت به سطوح تیره دارند.

ب) گرمای نهان تبخیر هر مایع به جنس و دمای آن بستگی دارد که با افزایش دما گرمای نهان تبخیر کاهش می‌یابد.

پ) نقطهٔ ذوب به جنس جسم و فشار محیط بستگی دارد.

ت) دو کرهٔ هم‌جنس A و B اولی تُوپر به شعاع R و دومی توخالی و به شعاع خارجی R و شعاع داخلی $\frac{R}{۲}$ در اختیار داریم. اگر به هر دو گرمای یکسان دهیم، افزایش حجم دو کره یکسان است.

۱) یک مورد
۲) دو مورد
۳) سه مورد
۴) چهار مورد

۳۸- دستگاه یخ‌سازی با توان ۵۶۰ وات، از ۶ کیلوگرم آب ۱۰ درجهٔ سلسیوس در مدت زمان t گرما می‌گیرد. در این مدت یخ تولید شده نصف آب باقیمانده است. t چند دقیقه است؟ (تبادل گرما صرفا با آب داخل دستگاه انجام می‌شود، $L_F = ۳۳۶۰۰۰\frac{J}{kg}$ و $c_{H_۲O} = ۴۲۰۰\frac{J}{kg.^\circ C}$)

۱) ۲۱
۲) ۴۲
۳) ۳۲
۴) ۲۷/۵

۳۹- یک ماشین گرمایی در هر چرخه $۱۴kJ$ گرما از منبع دما بالا دریافت می‌کند. اگر بازدهٔ این ماشین گرمایی ۴۰ درصد باشد و در یک دقیقه، با گرمای اتلافی این ماشین بتوان $۳kg$ یخ با دمای $۰^\circ C$ را به‌طور کامل به آب با دمای $۰^\circ C$ تبدیل کرد، این ماشین گرمایی در هر ثانیه چند مرتبه این چرخه را طی می‌کند؟ $(L_F = ۳۳۶\frac{kJ}{kg})$

۱) ۱۲۰
۲) ۶۰
۳) ۲
۴) ۱

۴۰-

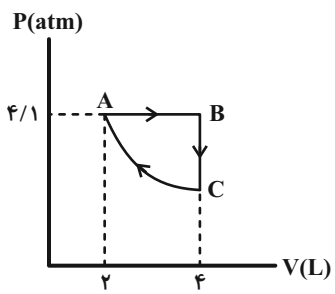

چرخه زیر، مربوط به نیم‌مول گاز آرمانی است. اگر اندازهٔ گرمای مبادله شده در مسیر ABC برابر با $۳۱۰J$ باشد، کار انجام شده در فرایند CA چند ژول است؟ (فرایند آرمانی CA را بی‌دررو فرض کنید.)

۱) ۳۱۰
۲) ۸۲۰
۳) ۵۱۰
۴) ۱۱۳۰

فیزیک (۱)– سؤالات آشنا

۴۱- فردی از پشت‌بام یک ساختمان بلند، یک برگهٔ کاغذ را رها می‌کند. اگر نسیم آرامی در حال وزیدن باشد، کدام‌یک از فرض‌های زیر جهت مدل‌سازی و تحلیل حرکت کاغذ، درست است؟

۱) از اثر مقاومت هوا صرف‌نظر کنیم.
۲) وزش نسیم را نادیده می‌گیریم.
۳) وزن کاغذ با تغییر فاصله از مرکز زمین تغییر نمی‌کند.
۴) کاغذ را به‌صورت یک جسم نقطه‌ای در نظر می‌گیریم.

۴۲- جواهرفروشی در ساختن یک قطعه جواهر به‌جای طلای خالص، مقداری نقره نیز به‌کار برده است. اگر حجم قطعهٔ ساخته شده، ۵ سانتی‌مترمکعب و چگالی آن $۱۳/۶\frac{g}{cm^۳}$ باشد، جرم نقرهٔ به‌کار رفته، چند گرم است؟ (چگالی نقره و طلا به‌ترتیب $۱۰\frac{g}{cm^۳}$ و $۱۹\frac{g}{cm^۳}$ فرض شود و از تغییر حجم صرف‌نظر شود.)

۱) ۸
۲) ۳۰
۳) ۳۴
۴) ۳۸

۴۳-

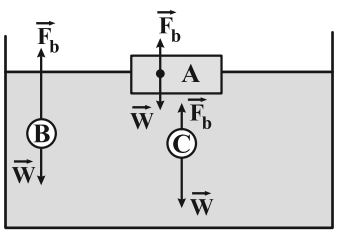

در شکل زیر، نیروی شناوری $\vec{F}b$ و نیروی وزن $\vec{W}$ وارد بر چند جسم در یک لحظهٔ خاص نشان داده شده است. کدام گزینه صحیح است؟

۱) A غوطه‌ور ـ B شناور ـ C فرو می‌رود.
۲) A شناور ـ B غوطه‌ور ـ C فرو می‌رود.
۳) A غوطه‌ور ـ B بالا می‌رود ـ C غوطه‌ور
۴) A شناور ـ B بالا می‌رود ـ C فرو می‌رود.

۴۴-

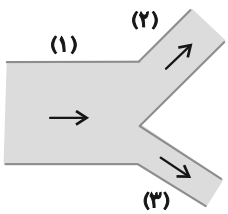

مطابق شکل زیر، آب با جریان لایه‌ای و پایا و با آهنگ $۳۶\frac{L}{min}$ از لولهٔ افقی (۱) عبور می‌کند. اگر تندی آب در لولهٔ (۲)، دو برابر تندی آب در لولهٔ (۳) باشد، آهنگ شارش آب در لولهٔ (۳) چند لیتر بر دقیقه است؟ (آب را تراکم‌ناپذیر فرض کنید، $D_۲ = ۲D_۳$ و D قطر لوله است.)

۱) ۷/۲
۲) ۴
۳) ۳۲
۴) ۱۲

۴۵- شخصی به جرم $۷۵kg$، چمدانی به جرم $۱۰kg$ را از روی زمین از حال سکون برداشته و در داخل صندوق عقب اتومبیل خود به حالت سکون قرار می‌دهد. اگر ارتفاع کف صندوق عقب از سطح زمین $۱m$ باشد، کدام گزینه نادرست است؟ $(g = ۱۰\frac{N}{kg})$

۱) کار نیروی وزن در این جابه‌جایی $-۱۰۰J$ است.
۲) کاری که شخص برای غلبه بر نیروی وزن انجام می‌دهد برابر $۱۰۰J$ است.
۳) تغییرات انرژی جنبشی چمدان در این جابه‌جایی برابر صفر است.
۴) کار کل در این جابه‌جایی $۱۰۰J$ است.

۴۶-

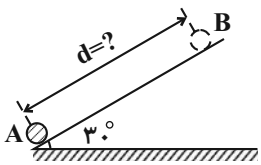

مطابق شکل، جسمی از نقطهٔ A در پایین سطح شیب‌دار با تندی $۳\frac{m}{s}$ در امتداد سطح شیب‌دار پرتاب شده و حداکثر تا نقطهٔ B روی سطح بالا رفته و پس از آن با تندی $\sqrt{۳}\frac{m}{s}$ به نقطهٔ A برمی‌گردد. فاصلهٔ بین نقاط A و B روی سطح شیب‌دار (d) چند متر است؟ ($g=۱۰\frac{N}{kg}$ و کار نیروی مقاوم در هنگام بالا رفتن گلوله و پایین آمدن آن روی سطح شیب‌دار با هم برابر است.)

۱) ۰/۳

۲) ۰/۶

۳) ۱/۲

۴) ۱/۸

۴۷- دمای گاز کاملی ۲۷ درجهٔ سلسیوس است. اگر در حجم ثابت، دمای آن را به صفر درجهٔ سلسیوس برسانیم، فشارش چند درصد کاهش می‌یابد؟

۱) ۹ ۲) ۱۵ ۳) ۱۸ ۴) ۳۰

۴۸- یک حباب هوا به حجم $۲۸۰mm^۳$ در ته یک دریاچه به عمق $۳۰m$ قرار دارد که دما در آن‌جا $۷^\circ C$ است. حباب تا سطح آب بالا می‌آید که دمای سطح آب $۲۷^\circ C$ است. در لحظه‌ای که حباب به سطح آب می‌رسد، حجم آن چند سانتی‌مترمکعب می‌شود؟ (دمای هوای حباب با دمای آب اطراف آن یکسان است، $P_\circ=۱۰^۵ Pa$، $\rho_{آب}=۱۰^۳\frac{kg}{m^۳}$ و $g=۱۰\frac{m}{s^۲}$)

۱) ۰/۶ ۲) ۱/۲ ۳) ۱/۸ ۴) ۰/۸

۴۹-

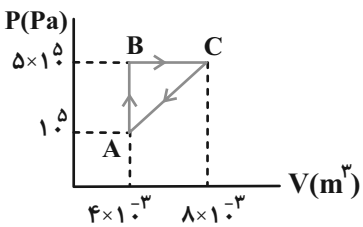

یک مول از گاز تک‌اتمی یک چرخه را مطابق شکل پیموده است. این گاز در چرخهٔ ABCA ...

۱) ۱۶۰۰J گرما گرفته است.

۲) ۱۶۰۰J گرما از دست داده است.

۳) ۸۰۰J گرما گرفته است.

۴) ۸۰۰J گرما از دست داده است.

۵۰-

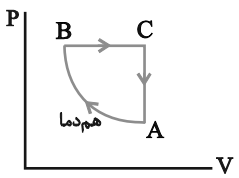

نمودار $P-V$ سه فرایند ترمودینامیکی گاز کامل رسم شده است. نمودار V-T آن‌ها کدام است؟

۱) 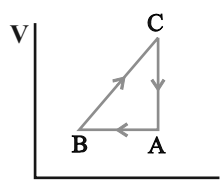

۲) 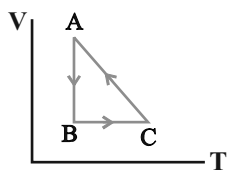

۳) 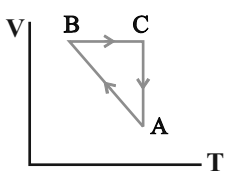

۴) 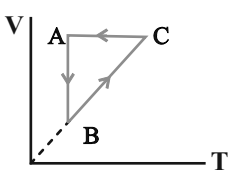

شیمی (۱)– نگاه به گذشته

۲۰ دقیقه

شیمی (۱)
کل کتاب
صفحه‌های ۱ تا ۱۲۲

هدف‌گذاری قبل از شروع هر درس در دفترچهٔ سؤال

لطفاً قبل از شروع پاسخ‌گویی به سؤال‌های درس **شیمی (۱)**، هدف‌گذاری چند از ۱۰ خود را بنویسید:
از هر ۱۰ سؤال به چند سؤال می‌توانید پاسخ صحیح بدهید؟
هدف‌گذاری شما برای آزمون امروز چیست؟

هدف‌گذاری چند از ۱۰ برای آزمون امروز

۵۱- کدام گزینه نادرست است؟

۱) ترتیب پر شدن زیرلایه‌های $5d$، $4f$، $4p$ و $5s$ به‌صورت « $4p \rightarrow 5s \rightarrow 4f \rightarrow 5d$ » می‌باشد.

۲) مجموع $n+l$ برای الکترون‌های لایهٔ ظرفیت $_{29}Cu$ برابر ۵۴ می‌باشد.

۳) عنصری از دورهٔ چهارم جدول تناوبی که با $_{14}Si$ هم‌گروه است، دارای عدد اتمی ۳۲ می‌باشد.

۴) اگر آرایش الکترونی گونه‌ای به $2s^2 2p^6$ ختم شود، آن‌گونه می‌تواند فقط گاز نجیب باشد.

۵۲- کدام گزینه جملهٔ «عبارت ...، ... عبارت ... درست است.» را به درستی تکمیل می‌کند؟

آ) اگر تفاوت شمار الکترون‌ها با شمار نوترون‌ها در یون تک‌اتمی $^{93}M^{5+}$ برابر ۱۶ باشد، تفاوت عدد اتمی عنصر M با اولین عنصر ساختگی در واکنشگاه هسته‌ای برابر ۳ است.

ب) اگر عنصر A در گروه هفتم و دورهٔ پنجم جدول تناوبی قرار داشته باشد و در عنصر B نیز شمار الکترون‌های $3d$ و $4s$ برابر باشند، بین دو عنصر A و B، ۲۰ عنصر وجود دارد.

پ) نسبت شمار جفت الکترون(های) پیوندی به جفت الکترون(های) ناپیوندی در لایهٔ ظرفیت اتم‌ها، در NF_3 بزرگتر از O_2 است.

ت) نخستین عنصر جدول تناوبی که لایهٔ سوم آن به‌طور کامل پر می‌شود، دارای ۷ الکترون با $n+l=4$ است.

۱) (آ) ـ برخلاف ـ (ب) ۲) (پ) ـ مانند ـ (ت)

۳) (ب) ـ مانند ـ (ت) ۴) (آ) ـ برخلاف ـ (پ)

۵۳- چند مورد از عبارت‌های بیان شده درست است؟

- **ردپای کربن دی‌اکسید در تولید مقدار معینی برق با استفاده از انرژی خورشید، کمتر از باد است.**
- **گازهای گلخانه‌ای باعث پایداری آب و هوای اتمسفر زمین می‌شوند، به‌طوری که اگر هواکره وجود نداشت، میانگین دمای کرهٔ زمین به ۲۵۵ کلوین کاهش می‌یافت.**
- **در شیمی سبز، فرایندها و فراورده‌هایی جست‌وجو می‌شوند که بتوان به کمک آن‌ها کیفیت زندگی را افزایش داد و از طبیعت محافظت کرد.**
- **بخش عمده‌ای از پرتوهای خورشیدی که به سمت زمین گسیل می‌شوند، به وسیلهٔ مولکول‌های گازی به فضا برمی‌گردند.**

۱) ۴ ۲) ۳

۳) ۲ ۴) ۱

۵۴- در یک واکنش شیمیایی در دما و فشار معین، در یک سیلندر با پیستون متحرک، مواد واکنش‌دهنده به نسبت استوکیومتری وجود دارند. اگر دمای جوش هر سه مادهٔ شرکت‌کننده در واکنش، از دمای محیط پایین‌تر باشد، در پایان واکنش، حجم زیر پیستون ۱/۵ برابر حجم اولیه شود، کدام معادلهٔ گازی نمی‌تواند شرایط این واکنش را داشته باشد؟

۱) $A + B \rightarrow ۳C$

۲) $۲A \rightarrow B + ۳C$

۳) $۴A \rightarrow ۵B + C$

۴) $۴A + ۲B \rightarrow ۹C$

۵۵- کدام‌یک مقایسه‌های زیر درست است؟ $(Na = ۲۳, O = ۱۶, C = ۱۲, H = ۱ : g.mol^{-۱})$

تعداد یون‌های حاصل از انحلال ترکیب در آب	مقدار ماده
A	۴ گرم از NaOH
B	$۳/۰۱ \times ۱۰^{۲۳}$ واحد فرمولی از $Al(NO_۳)_۳$
C	۳/۲ گرم از $O_۲$
D	۰/۳ مول از $BaCl_۲$

۱) $B > D > C > A$

۲) $C > B > D > A$

۳) $B > D > A > C$

۴) $D > B > A > C$

۵۶- چند مورد از عبارت‌های زیر، درست هستند؟ $(N = ۱۴g.mol^{-۱})$

آ) ۵/۶ لیتر گاز نیتروژن دی‌اکسید، در شرایط STP، تعداد اتم‌های بیشتری از ۴۴/۸ لیتر گاز نیتروژن با چگالی $۱/۲۵g.L^{-۱}$ دارد.

ب) در ساختار هر سه مولکول $N_۲$، HCN و CO پیوند سه‌گانه وجود دارد.

پ) اگر ۸۴ گرم سدیم کلرید را در دمای $۲۵^\circ C$ با ۲۰۰ گرم آب مخلوط کنیم، یک محلول فراسیرشده تولید خواهد شد. (انحلال‌پذیری سدیم کلرید در دمای $۲۵^\circ C$ برابر ۳۶ گرم در ۱۰۰ گرم آب است.)

ت) هر سه مولکول NOCl، SCO و $CH_۲O$ قطبی‌اند و در ساختار آن‌ها پیوند دوگانه وجود دارد.

۱) ۴

۲) ۳

۳) ۲

۴) ۱

۵۷- چه تعداد از مقایسه‌های زیر، درست است؟ $(H = ۱, C = ۱۲, O = ۱۶, F = ۱۹, P = ۳۱, N = ۱۴ : g.mol^{-۱})$

آ) انحلال‌پذیری در آب: $CO_۲ > NH_۳ > NO$

ب) گشتاور دوقطبی: $HF > HCl > HBr$

پ) دمای جوش: $NH_۳ > N_۲ > CO$

ت) قدرت نیروی بین مولکولی: $HF > NH_۳ > PH_۳$

۱) ۲

۲) ۳

۳) ۱

۴) ۴

۵۸- کدام مورد، نادرست است؟

۱) در مخلوط آب و هگزان، برخلاف محلول استون و آب، اجزای مخلوط، به هیچ مقدار در یکدیگر حل نمی‌شوند.

۲) در حالت مایع، تعداد پیوندهای هیدروژنی بین مولکول‌های آب به‌ازای هر مولکول، نسبت به حالت جامد کمتر است.

۳) در انحلال ید در هگزان، رنگ مخلوط، بنفش است و مولکول‌های حل‌شونده، ماهیت خود را در محلول حفظ می‌کنند.

۴) با اضافه کردن سدیم سولفات به آب، قدرت نیروی جاذبهٔ یون ـ دوقطبی در محلول، بیشتر از میانگین قدرت پیوند یونی در سدیم سولفات و پیوندهای هیدروژنی در آب خواهد بود.

۵۹- همهٔ عبارت‌های زیر نادرست هستند، به‌جز ...

۱) برای تصفیهٔ آب به روش تقطیر، برخلاف روش اسمز معکوس و صافی کربن، مرحلهٔ کلرزنی باید انجام شود.

۲) اگر حالت فیزیکی در سرتاسر یک مخلوط یکسان باشد، آن مخلوط، همگن است.

۳) محلول سیرشدهٔ استون در آب در دمای $۲۵^\circ C$، بی‌رنگ است.

۴) افزودن مقداری سدیم کلرید به آب، باعث کاهش انحلال‌پذیری گاز اکسیژن در آن می‌شود.

۶۰- چند مورد از عبارت‌های زیر، درست است؟

*** با افزایش فشار گازها، انحلال‌پذیری آن‌ها با شیب ثابت، افزایش می‌یابد.**

*** اگر دمای محلول نیتروژن در آب را سه برابر و فشار آن را $\frac{۱}{۳}$ برابر کنیم، انحلال‌پذیری نیتروژن در آب ثابت می‌ماند.**

*** با افزودن مقداری نمک به آب آکواریوم، جهت ثابت ماندن غلظت اکسیژن می‌بایست دمای آن را کاهش داد.**

*** شکل‌های (I) و (II) به‌ترتیب کاربرد کلسیم سولفات و آمونیوم نیترات را نشان می‌دهد.**

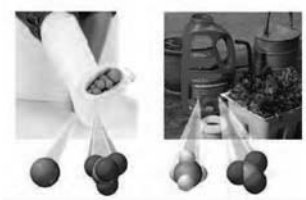

(II) (I)

۱) ۴ ۲) ۳

۳) ۲ ۴) ۱

شیمی (۱)– سؤالات آشنا

۶۱- در رابطه با اتم ^{۱۸۰}X که ۴۰٪ از ذرات درون هسته‌اش را ذراتی با بار مثبت تشکیل داده‌اند، کدام موارد از عبارت‌های زیر، درست است؟

آ) اختلاف شمار نوترون‌ها و الکترون‌ها در آن برابر ۳۸ است.

ب) نسبت شمار الکترون‌های یون $X^{۲+}$ به شمار نوترون‌های آن تقریباً برابر ۰/۶۵ است.

پ) مجموع پروتون‌ها و نوترون‌های هستهٔ این ذره، ۱۲۱ واحد از عدد جرمی $^{۵۹}_{۲۶}Fe$ بیشتر است.

ت) تقریباً ۲۸/۶ درصد از مجموع ذره‌های زیراتمی در آن را الکترون تشکیل می‌دهد.

۱) ب، پ، ت ۲) آ، ب، ت ۳) آ، ت ۴) آ، پ، ت

۶۲- چند مورد از مطالب زیر، درست است؟

آ) برای عناصری که نماد آن‌ها از دو حرف تشکیل شده، حرف اول نام لاتین آن‌ها به‌صورت بزرگ نوشته می‌شود.

ب) عناصر بور و نیتروژن به ترتیب در گروه‌های ۱۳ و ۱۵ جدول دوره‌ای عناصر قرار دارند که در دورهٔ اول جدول قرار گرفته‌اند.

پ) فراوان‌ترین عنصر سیارهٔ زمین در دورهٔ چهارم جدول دوره‌ای عناصر قرار دارد.

ت) عنصر Ge همانند آلومینیم در گروه ۱۳ جدول دوره‌ای عناصر قرار دارد و یون $Ge^{+۳}$ تشکیل می‌دهد.

۱) ۱ ۲) ۲ ۳) ۳ ۴) ۴

۶۳- در یک نمونه از عنصرهای منیزیم و فلوئور، سه ایزوتوپ ^{۲۴}Mg با جرم اتمی ۲۳/۹۹amu و فراوانی ۷۹ درصد، ^{۲۵}Mg با جرم اتمی ۲۴/۹۹amu و فراوانی ۱۰ درصد و ^{۲۶}Mg با جرم اتمی ۲۵/۹۹amu و فراوانی ۱۱ درصد، و فلوئور تنها به‌صورت ^{۱۹}F با جرم اتمی ۱۸/۹۹amu وجود دارد. جرم مولی منیزیم فلوئورید طبیعی برابر چند گرم بر مول است؟

۱) ۶۱/۸۶ ۲) ۶۲/۲۹ ۳) ۶۴/۱۲ ۴) ۶۶/۴۵

۶۴- به‌ترتیب از راست به چپ، $۳/۰۱\times۱۰^{۲۳}$ اتم H در چند گرم متانول ($CH_۳OH$) وجود دارد و جرم آن با چه تعداد از موارد زیر برابر است؟

($H=۱$ ، $C=۱۲$ ، $O=۱۶$ ، $S=۳۲$ ، $Fe=۵۶ : g.mol^{-۱}$)

آ) ۰/۰۶ مول $SO_۲$

ب) $۳/۰۱\times۱۰^{۲۳}$ مولکول CO

پ) ۰/۳ مول Fe

ت) ۰/۱۲۵ مول گاز اکسیژن

۱) ۱ – ۱۲ ۲) ۲ – ۱۲ ۳) ۱ – ۴ ۴) ۰ – ۴

۶۵- چند مورد از مطالب زیر، درست هستند؟

آ) سدیم عنصری است که در طیف نشری خطی آن در گسترهٔ مرئی، هفت خط با طول موج‌های متفاوت وجود دارد.

ب) هر چه انرژی نور نشر شده از اجسام بیش‌تر باشد، طول موج آن نیز بلندتر خواهد بود.

پ) نور قرمز رنگ ایجاد شده در اثر آتش‌بازی می‌تواند ناشی از وجود ذرات لیتیم در مواد آتش‌زا باشد.

ت) در گسترهٔ مرئی امواج الکترومغناطیس، بلندترین طول موج و بلندترین میزان شکست در هنگام عبور از منشور به‌ترتیب مربوط به رنگ قرمز و بنفش است.

۱) ۱ ۲) ۲ ۳) ۳ ۴) ۴

۶۶-

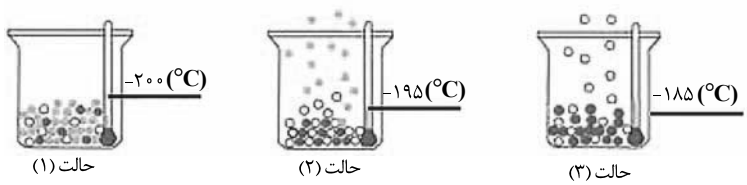

با توجه به شکل زیر نمایی از آزمایش مربوط به هوای مایع با دمای $-۲۰۰^\circ C$ را نمایش می‌دهد، چند مورد از عبارت‌های زیر درست هستند؟

الف) گازی که به عنوان خنک‌کنندهٔ قطعات الکترونیکی دستگاه‌های MRI کاربرد دارد، در حالت (۲) هم‌چنان به‌صورت مایع می‌باشد.

ب) در دمای $-۱۹۰^\circ C$ همچنان دو مورد از گازهای هوای مایع اولیه در ظرف موجود خواهد بود.

پ) در هیچ یک از سه حالت بالا، گازی که برای پرکردن تایر خودروها استفاده می‌شود، تبخیر نمی‌شود.

ت) با کاهش دما از $-۱۰۰^\circ C$ به $-۲۰۰^\circ C$ به‌ترتیب گازهای اکسیژن، آرگون و نیتروژن به مایع تبدیل می‌شوند.

۱) ۱ ۲) ۲ ۳) ۳ ۴) ۴

۶۷- با توجه به جدول زیر، چند مورد از عبارت‌های زیر، درست است؟

ردیف \ ستون	I	II	III
۱	آهن (II) اکسید	پتاسیم سولفید	کروم (III) اکسید
۲	لیتیم اکسید	آلومینیم فلوئورید	روی اکسید
۳	مس (I) اکسید	آهن (III) کلرید	سدیم برمید

آ) از بین ترکیب‌های موجود در این جدول، نسبت شمار کاتیون به آنیون در دو ترکیب برابر $\frac{۱}{۳}$ است.

ب) نسبت شمار آنیون به کاتیون در ترکیب ستون I و ردیف ۱، با نسبت شمار کاتیون به آنیون در ترکیب ستون I و ردیف ۲، برابر است.

پ) به جز لیتیم اکسید و پتاسیم سولفید در ترکیبات داده شده، فلز موجود در سایر ترکیب‌ها، در واکنش با اکسیژن دو نوع اکسید تولید می‌کند.

ت) بار الکتریکی آنیون در ترکیب ستون III و ردیف ۱، سه برابر بار الکتریکی آنیون در ترکیب ستون II و ردیف ۲ است.

۱) ۱ ۲) ۲ ۳) ۳ ۴) ۴

۶۸-

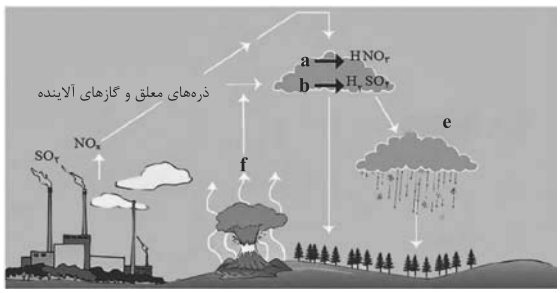

با توجه به شکل مقابل، کدام گزینه نادرست است؟

۱) ترکیب‌های a، b و f جزء اکسیدهای نافلزی هستند که در اثر ترکیب با آب، محلول‌های اسیدی به‌وجود می‌آورند.

۲) اسیدهای $HNO_۳$ و $H_۲SO_۴$ موجب تغییر رنگ کاغذ pH به قرمز می‌شود.

۳) ترکیب f اکسیدی از گوگرد است که در میان فراورده‌های سوختن زغال‌سنگ نیز یافت می‌شود.

۴) مورد e باعث افزایش pH آب و هم‌چنین ایجاد ترک و خشکی پوست می‌شود.

۶۹- با توجه به واکنش $۸HNO_۳(aq) + aCu(s) \rightarrow bCu(NO_۳)_۲(aq) + ۲NO(g) + cH_۲O(l)$، پس از موازنه کامل، چند مورد از عبارت‌های زیر، درست است؟

آ) نسبت ضریب استوکیومتری $Cu(NO_۳)_۲$ به ضریب استوکیومتری $H_۲O$ در واکنش فوق برابر $\frac{۴}{۳}$ است.

ب) بیش‌ترین ضریب استوکیومتری در بین فراورده‌های واکنش، مربوط به گونهٔ $Cu(NO_۳)_۲$ است.

پ) مجموع ضرایب استوکیومتری فراورده‌ها از مجموع ضرایب استوکیومتری واکنش‌دهنده‌ها، ۲ واحد کم‌تر است.

ت) شمار اتم‌های شرکت‌کننده در واکنش در دو طرف معادله متفاوت است.

۱) ۴ ۲) ۳ ۳) ۲ ۴) ۱

۷۰- چهار محلول زیر را در نظر بگیرید که همگی از حل کردن NaCl در آب خالص تهیه شده‌اند. برای تهیهٔ کدام محلول، مقدار بیشتری NaCl استفاده شده است؟ $(H = ۱, O = ۱۶, Na = ۲۳, Cl = ۳۵/۵ : g.mol^{-۱})$

۱) ۱۸/۹ گرم محلولی که نسبت تعداد مول NaCl به تعداد مول آب در آن برابر $\frac{۱}{۲}$ است.

۲) یک دسی‌لیتر محلولی که حاوی ۱/۵ مول بر لیتر NaCl است.

۳) ۲۰ کیلوگرم محلول که در آن غلظت یون سدیم برابر ۲۳۰ppm است.

۴) ۵۸۵ گرم محلول NaCl که درصد جرمی آن ۳ درصد است.

حسابان (۱) – نگاه به آینده

۱۵ دقیقه

حسابان (۱)
جبر و معادله (کل فصل ۱)
تابع (درس‌های ۱، ۲ و ۳)
صفحه‌های ۱ تا ۶۲

هدف‌گذاری قبل از شروع هر درس در دفترچهٔ سؤال

لطفاً قبل از شروع پاسخ‌گویی به سؤال‌های درس **حسابان (۱)**، هدف‌گذاری چند از ۱۰ خود را بنویسید:
از هر ۱۰ سؤال به چند سؤال می‌توانید پاسخ صحیح بدهید؟
هدف‌گذاری شما برای آزمون امروز چیست؟

هدف‌گذاری چند از ۱۰ برای آزمون امروز

۷۱- در دنبالهٔ حسابی ...,۱,۴,۷، مجموع جملات دهم تا بیستم کدام است؟

۱) ۴۲۰- ۲) ۴۰۵- ۳) ۳۹۵- ۴) ۳۸۵-

۷۲- اگر S و P به‌ترتیب مجموع و حاصلضرب ریشه‌های معادلهٔ $2x^2+mx-2=0$ باشند، به‌ازای کدام مقدار m، اعداد $S,\frac{1}{4},1-P$ (با همین‌ترتیب) تشکیل دنبالهٔ حسابی می‌دهند؟

۱) -3 ۲) 3 ۳) $\frac{3}{2}$ ۴) $-\frac{3}{2}$

۷۳-

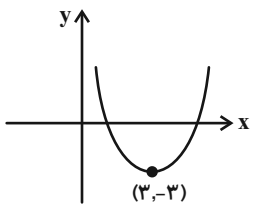

نمودار سهمی $f(x)=ax^2+bx+c$ مطابق شکل زیر است. اگر $|a|=1$، صفرهای این تابع کدام است؟

۱) $3\pm\sqrt{3}$
۲) $5,1$
۳) $-3\pm\sqrt{3}$
۴) $6\pm\sqrt{12}$

۷۴- مجموع جواب‌های معادلهٔ $\frac{3}{3+\sqrt{x}}-\frac{5}{3\sqrt{x}+x}=\frac{1}{4}$ چقدر است؟

۱) ۳۵ ۲) ۲۸ ۳) ۴۱ ۴) ۲۱

۷۵- تعداد جواب‌های حقیقی معادلهٔ $|x^3+x-2|+|x^3-4x+3|+|x^3-x^2|=0$ کدام است؟

۱) ریشه ندارد. ۲) یک ریشه ۳) دو ریشه ۴) سه ریشه

۷۶-

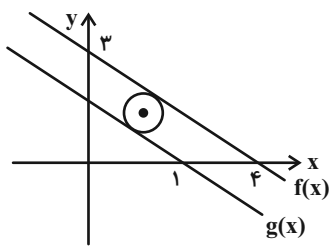

در شکل زیر، دایره بین دو خط موازی f و g واقع شده است. شعاع دایره کدام گزینه است؟

۱) ۱/۱
۲) ۰/۹
۳) ۰/۸
۴) ۰/۷

۷۷- عدد ۱، عضو برد کدام تابع نیست؟

۱) $y=\frac{-x}{1-2x^2}$ ۲) $y=\frac{x}{1-x^2}$ ۳) $y=\frac{x}{1+x^2}$ ۴) $y=\frac{-x}{1-x^2}$

۷۸- چندتا از روابط زیر تابع است؟

الف) $y^4-5y^2+3x=1$ **ب)** $x=y|y|$ **ج)** $y-y^3=2x^5-1$

۱) صفر ۲) ۱ ۳) ۲ ۴) ۳

۷۹- هرگاه $f(x)=x+3[x]$ باشد، حاصل $f^{-1}(8/7)$ در کدام بازه قرار دارد؟ ([ ]، نماد جزء صحیح است.)

۱) $(2,2/5)$ ۲) $(1/5,2)$ ۳) $(2/5,3)$ ۴) $(3,3/5)$

۸۰- وارون تابع $f(x)=\frac{-2x^2-5x+12}{x+4}$، تابع $f^{-1}(x)=\frac{ax^2+bx+c}{3x+d}$ است. حاصل $a+b+c+d$ کدام است؟

۱) ۶۳- ۲) ۶۴- ۳) ۶۲- ۴) ۶۵-

هندسه (۲) – نگاه به آینده

۱۵ دقیقه

هدف‌گذاری قبل از شروع هر درس در دفترچهٔ سؤال

لطفاً قبل از شروع پاسخ‌گویی به سؤال‌های درس **هندسه (۲)**، هدف‌گذاری چند از ۱۰ خود را بنویسید:
از هر ۱۰ سؤال به چند سؤال می‌توانید پاسخ صحیح بدهید؟
هدف‌گذاری شما برای آزمون امروز چیست؟

هدف‌گذاری چند از ۱۰ برای آزمون امروز

هندسه (۲)
دایره
(درس‌های ۱، ۲ و ۳ تا انتهای دایره‌های محیطی و محاطی مثلث)
صفحه‌های ۹ تا ۲۶

۸۱- دو دایرهٔ $C(O\ ,\ R)$ و $C'(O'\ ,\ R')$ یکدیگر را در دو نقطهٔ A و B قطع می‌کنند. پاره‌خط AB ... دو دایره است.

۱) وتر مشترک
۲) خط‌المرکزین
۳) مماس مشترک داخلی
۴) مماس مشترک خارجی

۸۲-

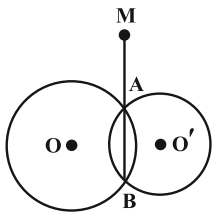

در شکل زیر از نقطهٔ M مماس MT را بر دایرهٔ $C(O\ ,\ ۶)$ و مماس MT' را بر دایرهٔ $C'(O'\ ,\ ۴)$ رسم می‌کنیم. کدام گزینه در مورد نسبت MT و MT' صحیح است؟ (نقطهٔ M روی امتداد وتر مشترک AB قرار دارد.)

۱) $\frac{MT}{MT'} < ۱$
۲) $\frac{MT}{MT'} = ۱$
۳) $\frac{MT}{MT'} > ۱$
۴) نمی‌توان اظهارنظر قطعی کرد.

۸۳-

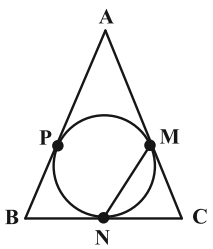

در شکل زیر، دایره‌ای به مرکز O در نقاط M، N و P بر اضلاع مثلث متساوی‌الساقین ABC $(AB = AC)$ مماس است. اگر $\hat{A} = ۴۰^\circ$ باشد، اندازهٔ کمان $\widehat{MN}$ کدام است؟

۱) ۱۱۰°
۲) ۱۰۰°
۳) ۱۲۰°
۴) ۱۰۵°

۸۴- امتداد مماس‌های مشترک دو دایرهٔ متقاطع به شعاع‌های ۳ و ۴ در نقطهٔ M با هم برخورد می‌کنند. اگر فاصلهٔ M تا مرکز دایرهٔ کوچک‌تر برابر ۵ باشد، طول مماس مشترک دو دایره، کدام است؟

۱) ۲
۲) $\frac{۵}{۳}$
۳) $\frac{۴}{۳}$
۴) $\frac{۵}{۲}$

۸۵-

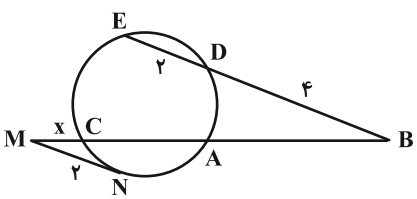

در شکل زیر $AB = AC$ و MN بر دایره مماس است. مقدار x کدام است؟

۱) $۲ - \sqrt{۳}$
۲) $۲\sqrt{۲} - \sqrt{۳}$
۳) $۳ - \sqrt{۳}$
۴) $\sqrt{۷} - \sqrt{۳}$

۸۶- در یک چندضلعی محیطی به مساحت ۸۴، اگر طول شعاع دایرهٔ محاطی برابر ۳ باشد، آن‌گاه مجموع طول اضلاع کدام است؟

۱) ۲۴
۲) ۲۸
۳) ۴۸
۴) ۵۶

۸۷- دو دایرهٔ متخارج که طول مماس مشترک‌های خارجی و داخلی آن‌ها به ترتیب $۳\sqrt{۷}$ و $\sqrt{۱۵}$ واحد و طول خط‌المرکزین آن‌ها ۸ واحد است مفروض‌اند. شعاع دایرهٔ بزرگ‌تر چند برابر شعاع دایرهٔ کوچک‌تر است؟

۱) $\frac{۳}{۲}$
۲) $\frac{۴}{۳}$
۳) $\frac{۵}{۴}$
۴) $\frac{۶}{۵}$

۸۸-

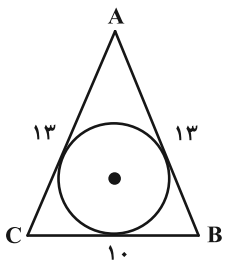

در شکل زیر دایره در مثلث محاط است. کمترین فاصلهٔ رأس A تا دایره کدام است؟

۱) $\frac{۱۶}{۳}$
۲) $\frac{۱۰}{۳}$
۳) ۵
۴) ۴

۸۹- مساحت ناحیهٔ شامل نقاطی از صفحه که طول مماس رسم شده از آن‌ها بر دایرهٔ $C(O\ ,\ ۶)$ کمتر از $۳\sqrt{۲}$ باشد، کدام است؟

۱) ۵۴π
۲) ۳۶π
۳) ۲۴π
۴) ۱۸π

۹۰- در مثلث قائم‌الزاویهٔ ABC $(\hat{A}=۹۰^\circ)$ که طول اضلاع آن ۵، ۱۲ و ۱۳ است، ارتفاع AH را رسم می‌کنیم. اگر شعاع‌های سه دایرهٔ محیطی مثلث‌های ABC، ABH و ACH را به ترتیب با R، R' و R'' نمایش دهیم، حاصل $R+R'+R''$ کدام است؟

۱) ۱۰
۲) ۱۵
۳) ۱۷
۴) ۱۸

فیزیک (۲) – نگاه به آینده

۱۵ دقیقه

فیزیک (۲)
الکتریسیتهٔ ساکن
جریان الکتریکی و
مدارهای جریان مستقیم
(تا ابتدای عوامل مؤثر بر مقاومت الکتریکی)
صفحه‌های ۱ تا ۵۱

هدف‌گذاری قبل از شروع هر درس در دفترچهٔ سؤال

لطفاً قبل از شروع پاسخ‌گویی به سؤال‌های درس **فیزیک (۲)**، هدف‌گذاری چند از ۱۰ خود را بنویسید:
از هر ۱۰ سؤال به چند سؤال می‌توانید پاسخ صحیح بدهید؟
هدف‌گذاری شما برای آزمون امروز چیست؟

هدف‌گذاری چند از ۱۰ برای آزمون امروز

۹۱- میله‌ای شیشه‌ای را با پارچهٔ پشمی و میله‌ای چوبی را با پارچهٔ کتان مالش می‌دهیم. با توجه به سری الکتریسیتهٔ مالشی،کدام تصویر می‌تواند مربوط به لحظه‌ای باشد که یکی از میله‌ها را به میلهٔ آویخته شدهٔ دیگر نزدیک می‌کنیم؟ (میله‌ها در ابتدا خنثی هستند.)

انتهای مثبت سری
شیشه
پشم
چوب
پارچهٔ کتان
انتهای منفی سری

۱) 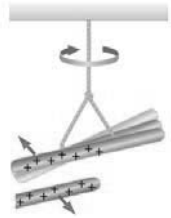

۲) 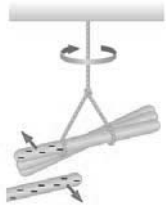

۳) 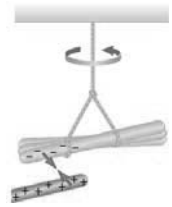

۴) 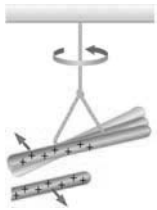

۹۲- اگر به جسمی با بار الکتریکی مثبت تعداد 5×10^{13} الکترون بدهیم، بزرگی بار جسم ۲۵ درصد بار اولیه شده و نوع بار تغییر می‌کند. بار اولیهٔ جسم چند نانوکولن بوده است؟ $(e=1/6\times10^{-19}C)$

۱) $6/4\times10^{3}$ ۲) 10^{4} ۳) 10^{-5} ۴) $6/4\times10^{-6}$

۹۳-

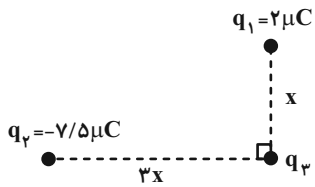

در شکل زیر اندازهٔ نیروی الکتریکی خالص وارد بر بار الکتریکی نقطه‌ای q_3 از طرف دو بار الکتریکی نقطه‌ای q_1 و q_2 برابر با $0/52N$ است. اندازهٔ نیرویی که بار q_1 به q_3 وارد می‌کند، چند نیوتون است؟

۱) ۰/۰۲
۲) ۰/۲۶
۳) ۰/۱۳
۴) ۰/۴۸

۹۴-

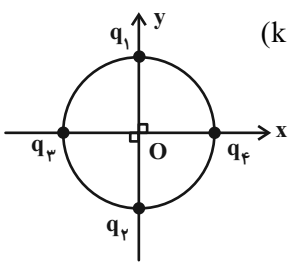

در شکل زیر، اگر بردار میدان الکتریکی برایند ناشی از بارهای الکتریکی نقطه‌ای $q_1=0/02\mu C$، $q_2=-0/06\mu C$، $q_3=-0/04\mu C$ و q_4 در مرکز دایره برابر با $\vec{E}=-1500\vec{i}-2000\vec{j}$ (در SI) باشد، بار q_4 چند میکروکولن است؟ $(k=9\times10^{9}\frac{N.m^2}{C^2})$

۱) $0/06$ ۲) $-0/06$
۳) $0/02$ ۴) $-0/02$

۹۵- کدام‌یک از عبارت‌های زیر درست است؟

الف) در یک میدان الکتریکی، هرچه تراکم خطوط میدان الکتریکی بیشتر باشد، پتانسیل الکتریکی نیز بیشتر است.
ب) در یک میدان الکتریکی یکنواخت، پتانسیل الکتریکی تمام نقاط میدان یکسان است.
پ) پتانسیل الکتریکی نقاط در یک میدان الکتریکی یکنواخت با حرکت در جهت خطوط میدان کاهش می‌یابد.

۱) (الف) و (پ) ۲) (ب) و (پ)
۳) (الف) و (ب) ۴) فقط (پ)

۹۶-

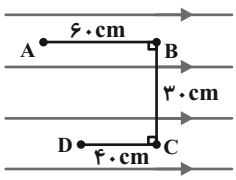

مطابق شکل زیر، بار الکتریکی نقطه‌ای $-۲\mu C$ در میدان الکتریکی یکنواختی به بزرگی $۲\times۱۰^{۲}\frac{N}{C}$ در مسیری از نقطهٔ A تا نقطهٔ D جابه‌جا می‌شود. اگر پتانسیل الکتریکی نقطهٔ B، برابر ۸۰- ولت باشد، پتانسیل الکتریکی نقطهٔ A ... ولت است و در جابه‌جایی بار از نقطهٔ C تا نقطهٔ D، انرژی پتانسیل الکتریکی در حال ... است و در جابه‌جایی از نقطهٔ A تا نقطهٔ B کار میدان الکتریکی ... است.

۱) ۱۲۰ ـ افزایش ـ مثبت

۲) ۱۲۰ ـ کاهش ـ منفی

۳) ۴۰ ـ افزایش ـ مثبت

۴) ۴۰ ـ کاهش ـ منفی

۹۷-

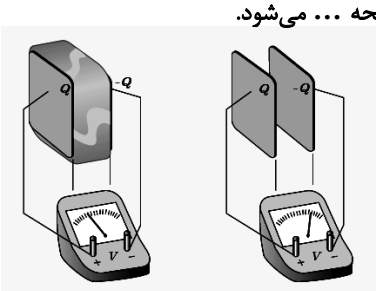

مطابق شکل صفحه‌های باردار یک خازن تخت باردار را که بین آن‌ها هوا است، به یک ولت‌سنج متصل می‌کنیم. اگر دی‌الکتریکی بین صفحات وارد کنیم، اندازهٔ اختلاف پتانسیل دو صفحه ... و اندازهٔ میدان الکتریکی بین دو صفحه ... می‌شود.

۱) کاهش ـ ثابت

۲) افزایش ـ ثابت

۳) کاهش ـ کاهش

۴) افزایش ـ کاهش

۹۸- یک خازن تخت پس از شارژ شدن از باتری جدا می‌شود. اگر در این حالت فاصلهٔ بین صفحه‌های خازن را دو برابر کنیم، کدام‌یک از موارد زیر درست است؟

الف) ظرفیت خازن نصف می‌شود.

ب) اندازهٔ اختلاف پتانسیل دو سر خازن دو برابر می‌شود.

ج) اندازهٔ میدان الکتریکی بین صفحات خازن دو برابر می‌شود.

د) انرژی ذخیره شده در خازن نصف می‌شود.

۱) الف ـ ج

۲) الف ـ ب

۳) ب ـ ج ـ د

۴) الف ـ د

۹۹- جریان الکتریکی ۸ آمپر از سیمی عبور می‌کند. در هر دقیقه چند الکترون از یک مقطع این سیم می‌گذرد؟ $(e=۱/۶\times۱۰^{-۱۳}\mu C)$

۱) ۵×۱۰^{۱۹}

۲) ۳×۱۰^{۲۱}

۳) ۵×۱۰^{۱۳}

۴) ۳×۱۰^{۱۵}

۱۰۰-

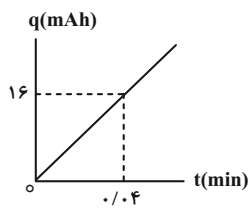

نمودار بار خالص عبوری از مقطع سیم رسانایی برحسب زمان، مطابق شکل زیر است. جریان الکتریکی متوسط که از این سیم عبور می‌کند، چند آمپر است؟

۱) ۳۶

۲) ۱۶

۳) ۱۲

۴) ۲۴

شیمی (۲)– نگاه به آینده

هدف‌گذاری قبل از شروع هر درس در دفترچهٔ سؤال

لطفاً قبل از شروع پاسخ‌گویی به سؤال‌های درس **شیمی (۲)**، هدف‌گذاری چند از ۱۰ خود را بنویسید:
از هر ۱۰ سؤال به چند سؤال می‌توانید پاسخ صحیح بدهید؟
هدف‌گذاری شما برای آزمون امروز چیست؟

هدف‌گذاری چند از ۱۰ برای آزمون امروز

۱۰ دقیقه

شیمی (۲)
قدر هدایای زمینی را بدانیم
(کل فصل ۱)
صفحه‌های ۱ تا ۵۰

۱۰۱-کدام مورد، درست است؟

۱) توزیع غیریکنواخت منابع باعث پیدایش تجارت جهانی شده است؛ بنابراین هر چه میزان استخراج منابع در کشوری، بیشتر باشد، توسعه یافته‌تر خواهد بود.

۲) بنیادی‌ترین ویژگی عنصرها، تعداد الکترون‌های آن‌ها است، به همین دلیل مفهوم آرایش الکترونی ایجاد شده است.

۳) همهٔ دوره‌های جدول تناوبی با یک فلز شروع شده و با یک نافلز پایان می‌یابد.

۴) افزایش تمایل یک عنصر به گرفتن الکترون می‌تواند، بیانگر افزایش خصلت نافلزی آن عنصر باشد.

۱۰۲-همهٔ عبارت‌های زیر نادرست هستند، به‌جز ...

۱) بررسی‌ها نشان می‌دهد اغلب فلزهای واسطه با تشکیل کاتیون به آرایش الکترونی گاز نجیب دست می‌یابند؛ در حالی‌که همهٔ کاتیون‌های حاصل از فلزهای اصلی به آرایش الکترونی گاز نجیب نمی‌رسند.

۲) آرایش الکترونی $_{۲۳}V^{۲+}$ همانند $_{۲۴}Cr^{۳+}$ بوده و برخلاف آرایش الکترونی $Al^{۳+}$ شبیه آرایش الکترونی هیچ گاز نجیبی نیستند.

۳) در میان عناصر دورهٔ چهارم جدول تناوبی، ۷ عنصر دارای زیرلایهٔ $۳d$ کاملا پر هستند.

۴) گاز فلوئور در مقایسه با عنصر برم، در دمای $۲۰۰^{\circ}C$، کندتر با گاز هیدروژن واکنش می‌دهد.

۱۰۳-کدام‌یک از واکنش‌های زیر به‌طور طبیعی انجام نمی‌شود؟

۱) $۲Na(s)+FeO(s)\xrightarrow{\Delta}Na_۲O(s)+Fe(s)$

۲) $Mg(l)+CaCl_۲(l)\xrightarrow{\Delta}MgCl_۲(l)+Ca(l)$

۳) $C(s)+۲Cu_۲O(s)\xrightarrow{\Delta}CO_۲(g)+۴Cu(s)$

۴) $۲Al(s)+۳ZnSO_۴(aq)\rightarrow ۳Zn(s)+Al_۲(SO_۴)_۳(aq)$

۱۰۴-چند مورد از عبارت‌های زیر، صحیح است؟

- **از فراوردهٔ مذاب واکنش ترمیت برای جوش دادن خطوط ریلی استفاده می‌شود.**
- **طبق روش گیاه پالایی، استخراج طلا برخلاف نیکل و روی مقرون به صرفه است.**
- **فلزات جزء منابع تجدیدناپذیرند و آهنگ استخراج و مصرف و بازگشت آن‌ها به شکل سنگ معدن به طبیعت، یکسان نیست.**
- **بیشترین اختلاف شعاع اتمی بین دو عنصر در دورهٔ سوم جدول تناوبی (به‌جز گاز نجیب) مربوط به Na و Cl است.**
- **فسفر دارای دگرشکل‌های مختلفی است که دگرشکل سفید آن را زیر آب نگه می‌دارند.**

۱) ۴ ۲) ۳

۳) ۵ ۴) ۲

۱۰۵-با توجه به معادلهٔ واکنش‌های داده شده، چند مورد از مطالب زیر، درست است؟ (معادلهٔ واکنش‌ها موازنه شود.)

$(Fe=۵۶, Al=۲۷, O=۱۶, C=۱۲ : g.mol^{-۱})$

$۱)Fe_۲O_۳(s)+C(s)\xrightarrow{\Delta}Fe(s)+CO_۲(g)$

$۲)Al(s)+Fe_۲O_۳(s)\rightarrow Al_۲O_۳(s)+Fe(l)$

آ) از واکنش (۱) برای جوش دادن خطوط راه‌آهن استفاده می‌شود.

ب) واکنش «$Fe_۲O_۳(s)+CO(g)\rightarrow\cdots$» به صورت خودبه‌خودی انجام پذیر است.

پ) از واکنش ۳۰ کیلوگرم آلومینیم با خلوص ۹۰ درصد، با مقدار کافی آهن (III) اکسید، ۵۶ کیلوگرم عنصر فلزی تولید می‌شود.

ت) از واکنش خودبه‌خودی $۲/۸g$ آهن با مقدار کافی آلومینیم کلرید، $۱/۳۵g$ آلومینیم در واکنش «$Fe(s)+AlCl_۳(aq)\rightarrow\cdots$» به‌دست می‌آید.

۱) ۱ ۲) ۲

۳) ۳ ۴) ۴

۱۰۶- حجم گاز حاصل از تجزیهٔ ۱۷۱ گرم آلومینیم سولفات با خلوص ۸۰ درصد، در شرایط یکسان، با حجم گاز حاصل از تجزیه، چند گرم پتاسیم پرمنگنات $(KMnO_4)$ برابر است؟ (بازده درصدی واکنش تجزیه پتاسیم پرمنگنات را برابر ۶۰ درصد در نظر بگیرید. واکنش‌ها موازنه شوند؛ $O=16, Al=27, S=32, K=39, Mn=55 : g.mol^{-1}$)

$$I)\ Al_2(SO_4)_3(s) \rightarrow Al_2O_3(s) + SO_3(g)$$
$$II)\ KMnO_4(s) \rightarrow K_2MnO_4(s) + MnO_2(s) + O_2(g)$$

۱) ۲۲۷/۵۲ ۲) ۹۱۰
۳) ۳۱۶ ۴) ۶۳۲

۱۰۷- ۱۲۰ گرم از یک نمونه مس (II) اکسید ناخالص را داخل محلول هیدروکلریک اسید قرار داده‌ایم تا واکنش زیر به‌طور کامل انجام شود. اگر در طی این واکنش ۷۳ گرم هیدروکلریک اسید مصرف شود، چند گرم مس (II) کلرید تشکیل شده و درصد ناخالصی در این نمونه اکسید تقریباً کدام است؟ (معادلهٔ واکنش موازنه شود؛ $Cu=64, Cl=35/5, O=16, H=1 : g.mol^{-1}$)

$$CuO(s) + HCl(aq) \rightarrow CuCl_2(aq) + H_2O(l)$$

۱) ۳۳/۳، ۱۳۵ ۲) ۶۶/۶، ۲۷۰
۳) ۶۶/۶، ۱۳۵ ۴) ۳۳/۳، ۲۷۰

۱۰۸- تعداد پیوندهای اشتراکی در ساختار یک آلکان برابر ۱۶ است. برای سوزاندن کامل ۳/۲ گرم از این ترکیب با خلوص ۹۰ درصد به چند لیتر گاز اکسیژن با چگالی ۱/۲۸ گرم بر لیتر نیاز است؟ $(O=16, C=12, H=1 : g.mol^{-1})$

۱) ۸ ۲) ۱۲
۳) ۱۶ ۴) ۲۰

۱۰۹- مطابق قواعد آیوپاک، در کدام گزینه، نام آلکان موردنظر، درست است؟

۱) $CH_3CH_2C(CH_3)(CH_2CH_3)CH(CH_3)C(CH_3)_3$: ۴- اتیل- ۲، ۲، ۳، ۴- تترامتیل هگزان

۲) 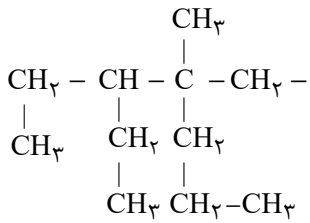 : ۵،۴- دی‌اتیل- ۴- متیل هپتان

۳) 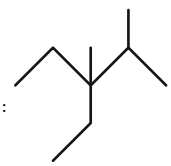 : ۳،۲- دی‌متیل -۳- اتیل پنتان

۴) 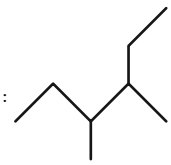 : ۲- اتیل-۳- متیل پنتان

۱۱۰- چند مورد از مطالب زیر، نادرست است؟

آ) ۳۰ درصد از یک بشکهٔ نفت‌خام، خوراک پتروشیمی و بقیه به عنوان سوخت مصرف می‌شود.
ب) در پالایش نفت خام، نمک‌ها، اسیدها و آب به صورت مخلوط‌هایی با نقطهٔ جوش نزدیک به هم جداسازی می‌شوند.
پ) در فراورده‌های سوختن زغال‌سنگ، ترکیب‌های اکسیژن‌دار از گروه‌های ۱۴، ۱۵ و ۱۶ جدول دوره‌ای وجود دارد.
ت) در ساختار مواد سازندهٔ نفت سفید، پیوند دوگانه وجود ندارد.

۱) ۱ ۲) ۲
۳) ۳ ۴) ۴